Веселые прописи для первоклассников

Навык письма очень сложный и требует, в первую очередь, развития моторики и графических навыков. Разнообразные задания, предложенные в прописях, направлены на развитие мелкой моторики и координации движения рук, способствуют развитию памяти, внимания и зрительного восприятия, способствуют развитию творческих способностей Вашего ребенка.

Советы, которые помогут вам правильно организовать занятия:

- выделите специальное место и время для занятий;
- не спешите выполнить задания за один день, прекратите занятие, если почувствовали, что ребенок устал;
- выполняйте все задания последовательно;
- занимайтесь только тогда, когда вы и ваш ребенок находитесь в хорошем настроении.

Обведи и раскрась. Сколько зайцев на рисунке?

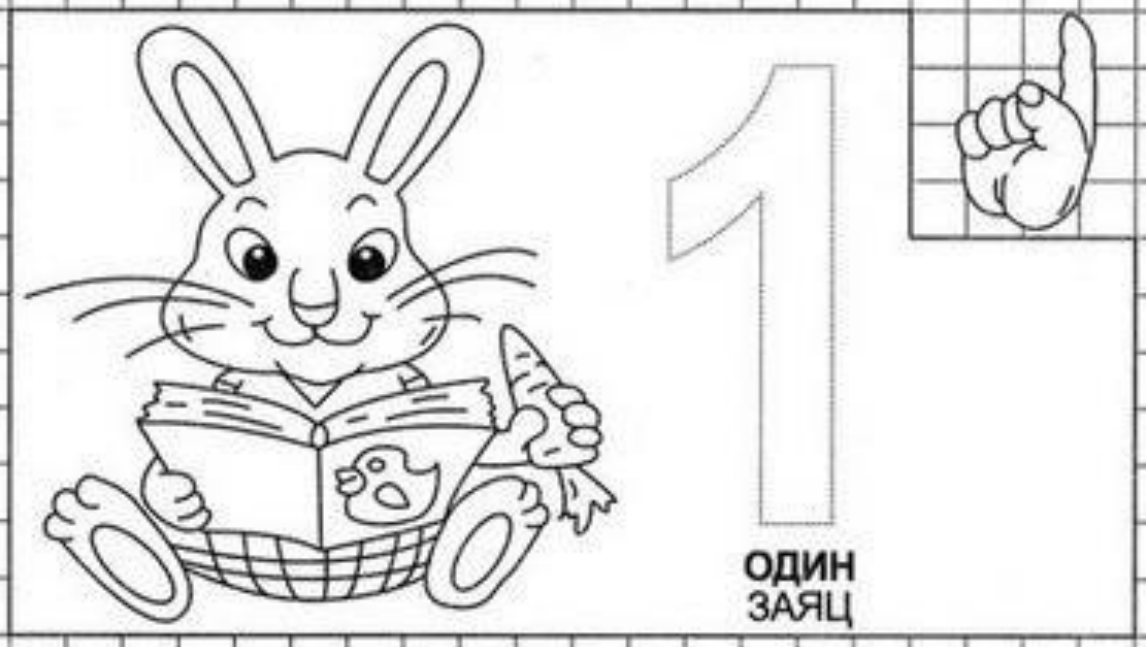

Обведи и пропиши элементы и цифру 1:

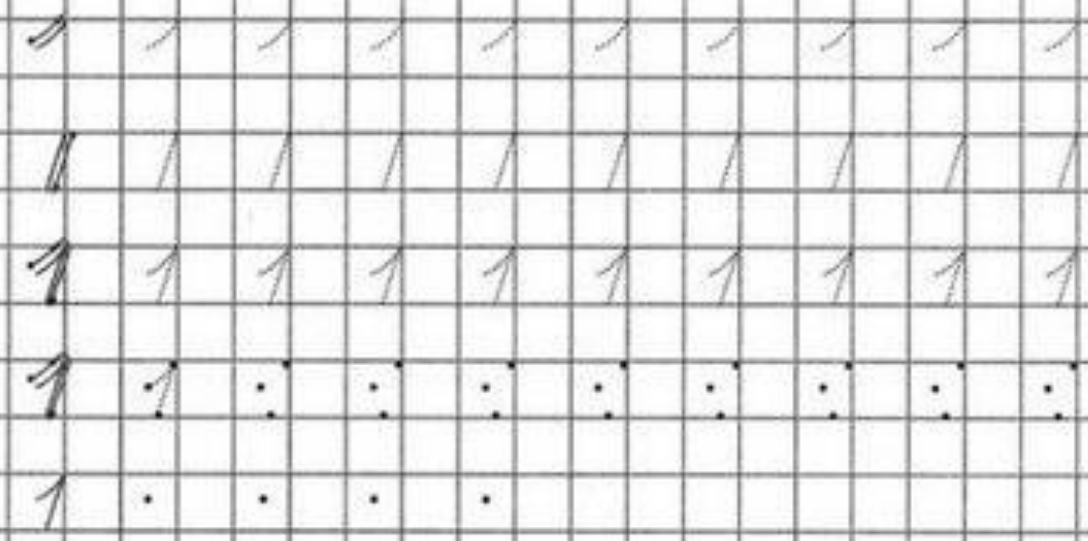

Обведи и раскрась. Сколько вертолётов в небе?

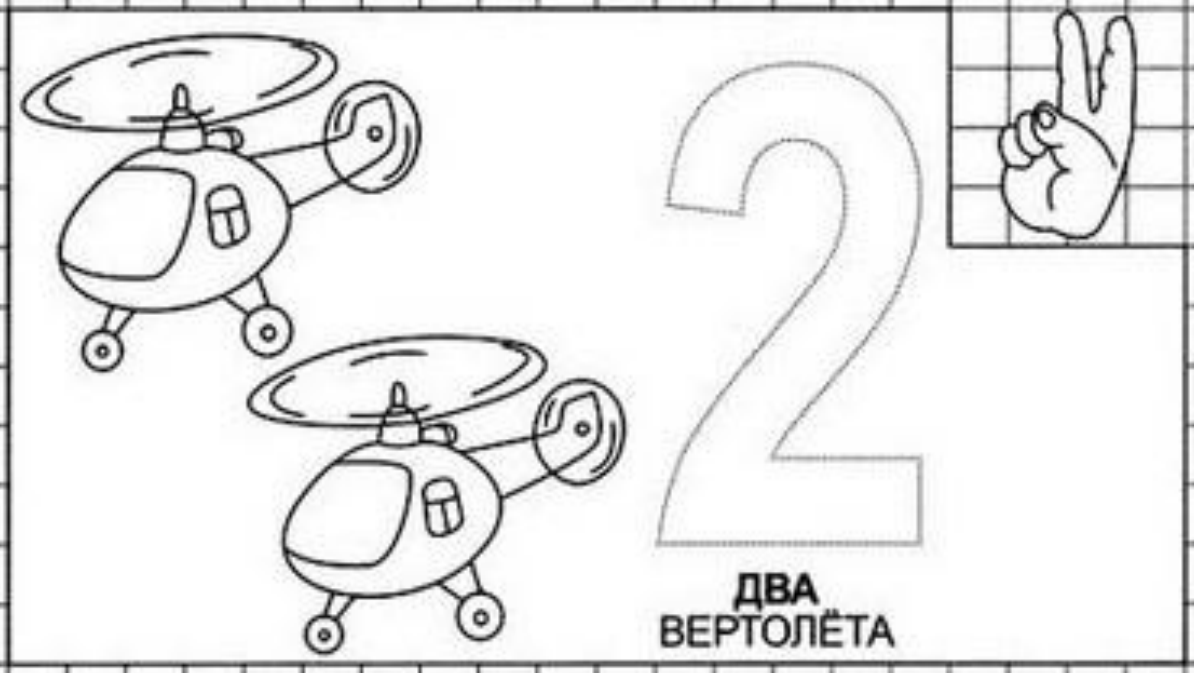

Обведи и пропиши элементы и цифру 2:

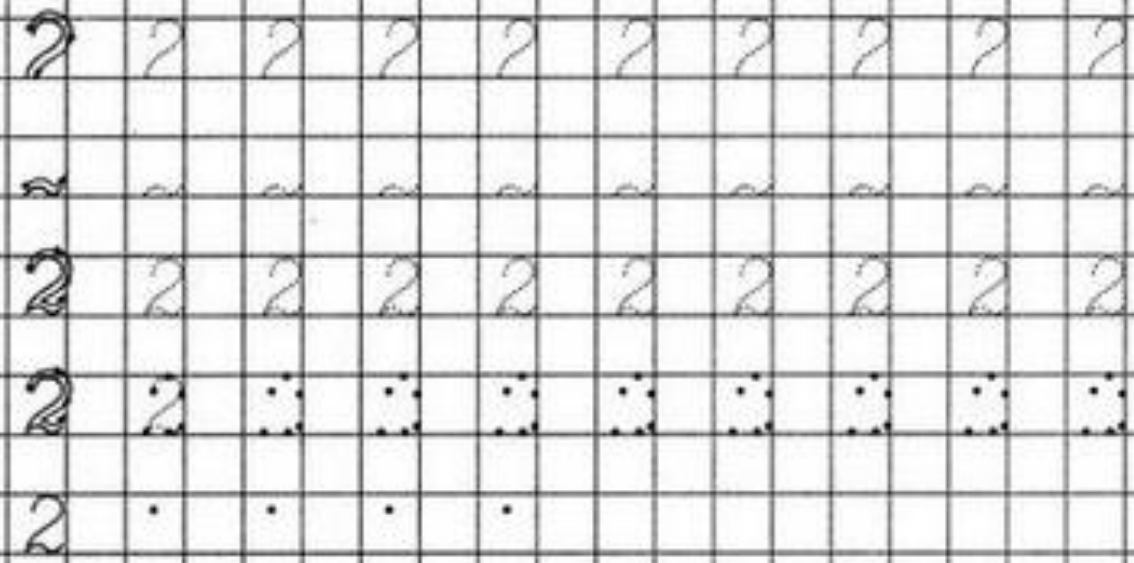

Обведи и раскрась. Сколько бабочек на рисунке?

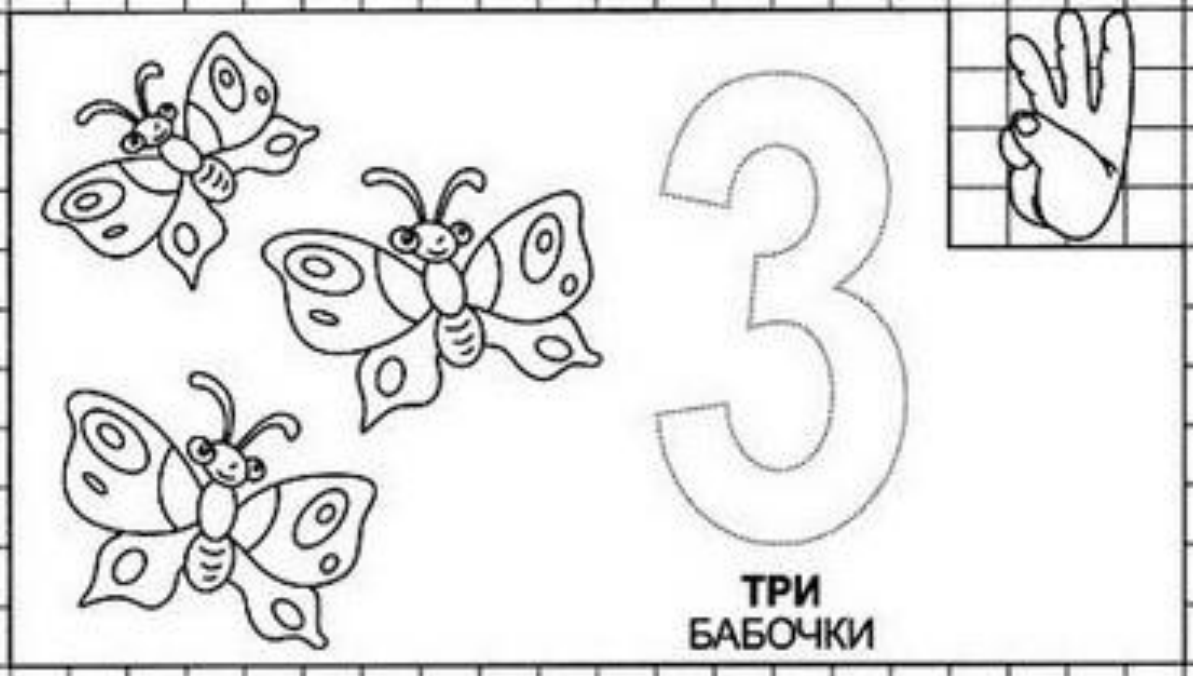

Обведи и пропиши элементы и цифру 3:

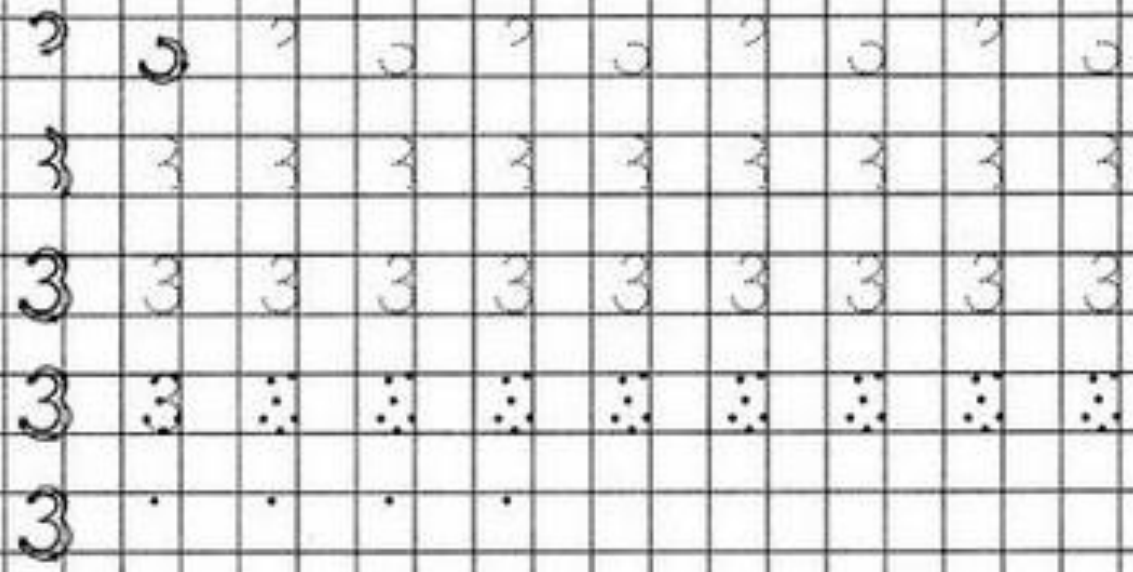

Обведи и раскрась. Сколько домиков на рисунке?

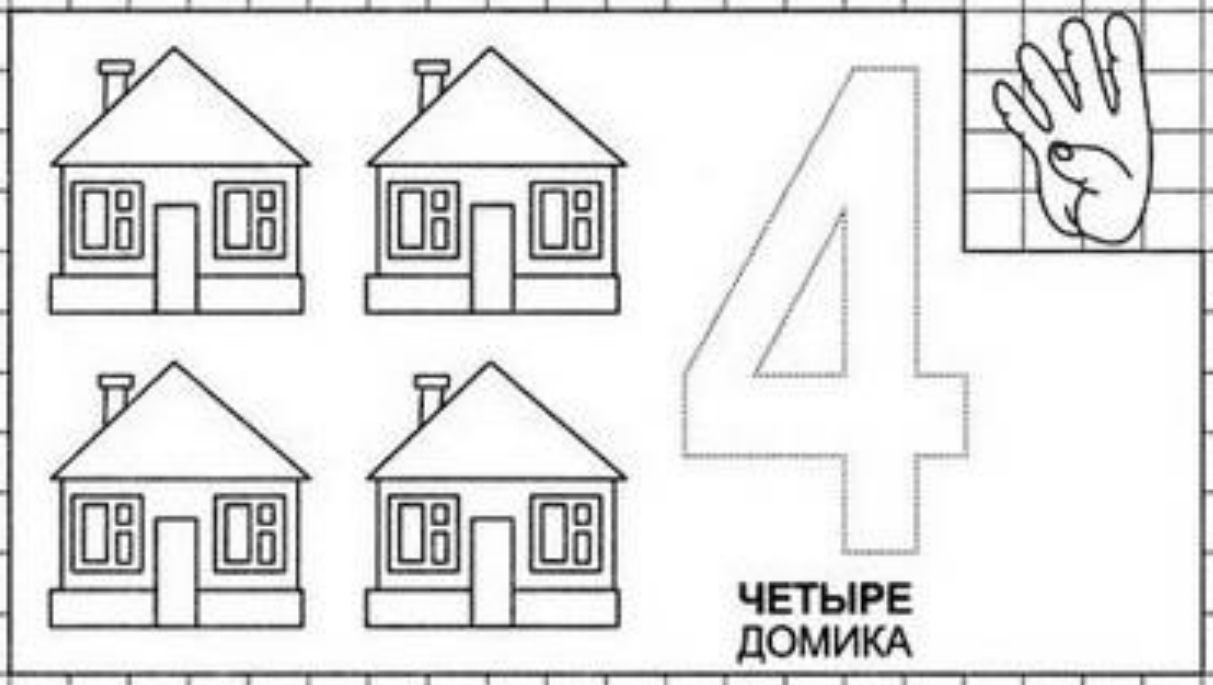

Обведи и пропиши элементы и цифру 4:

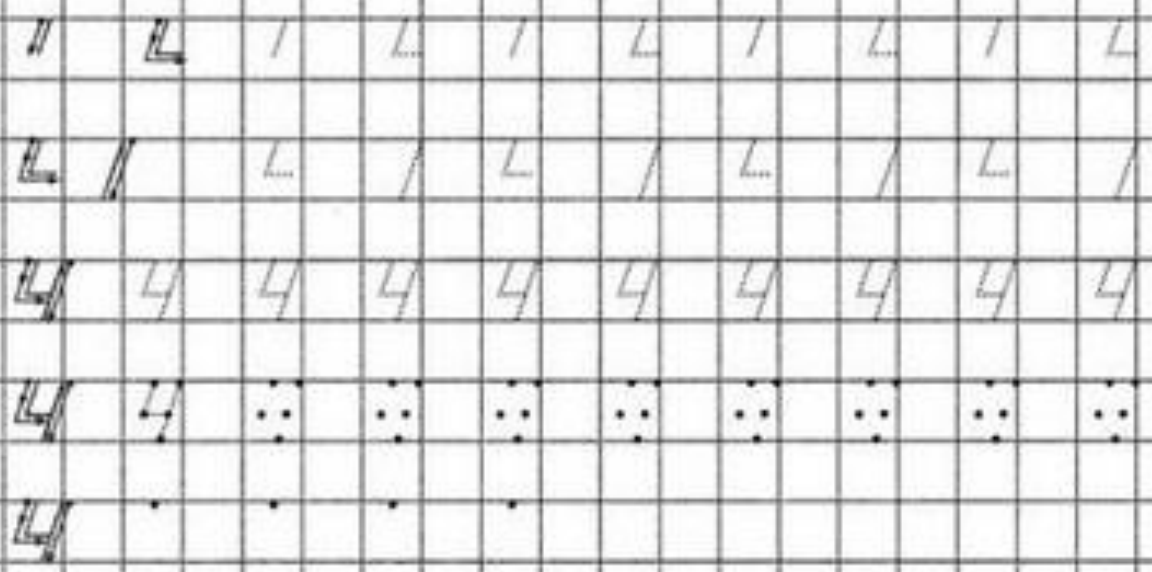

Обведи и раскрась. Сколько кузнечиков на рисунке?

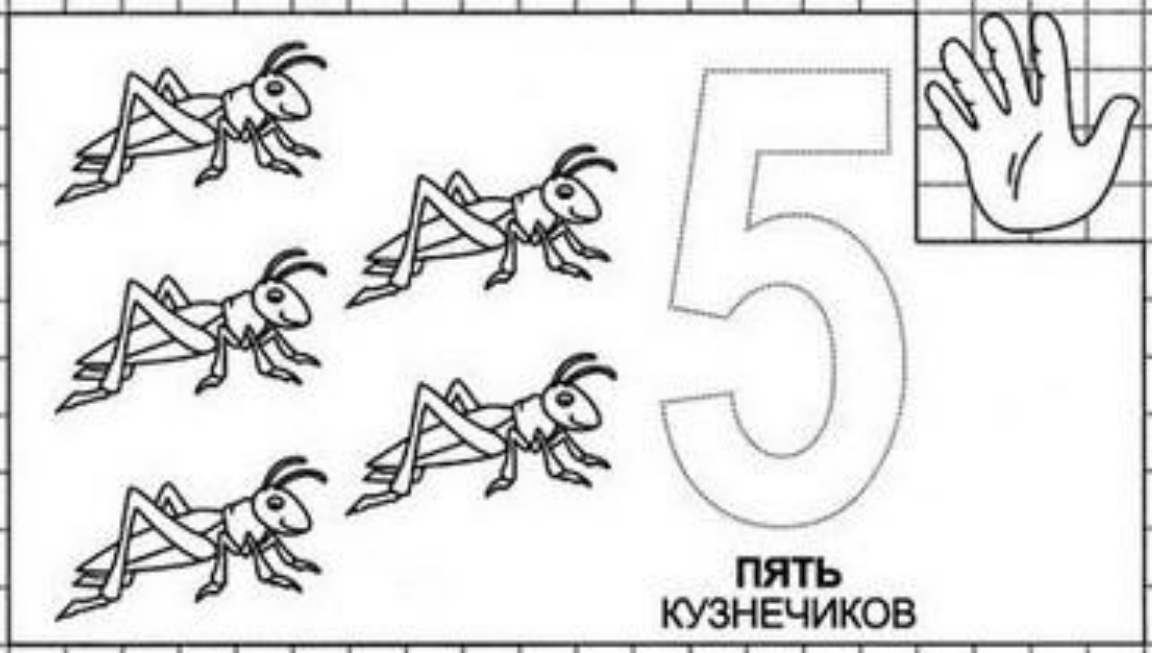

Обведи и пропиши элементы и цифру 5:

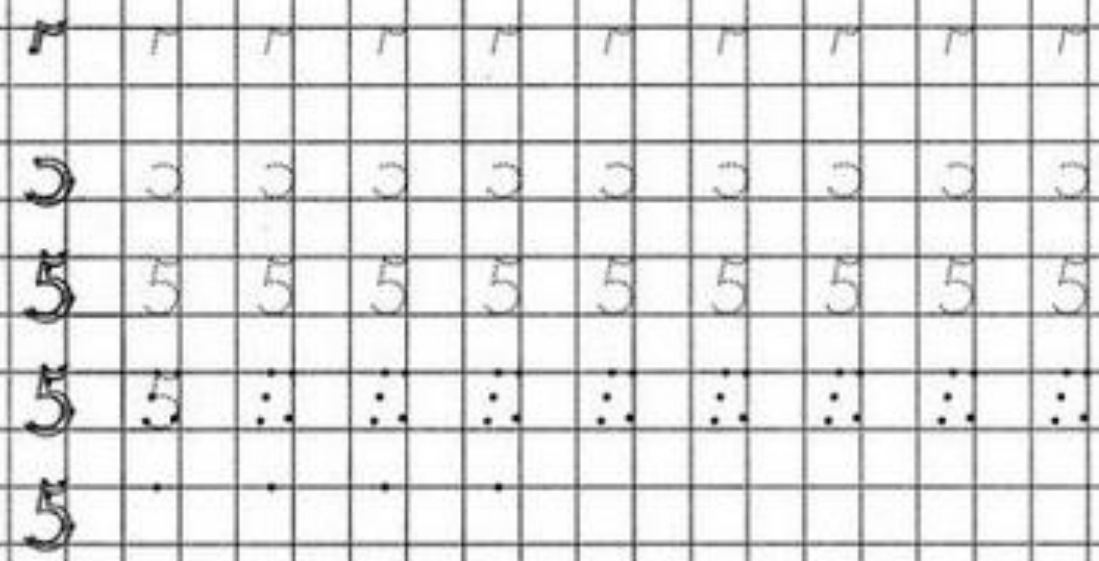

Обведи и раскрась. Сколько мишек на рисунке?

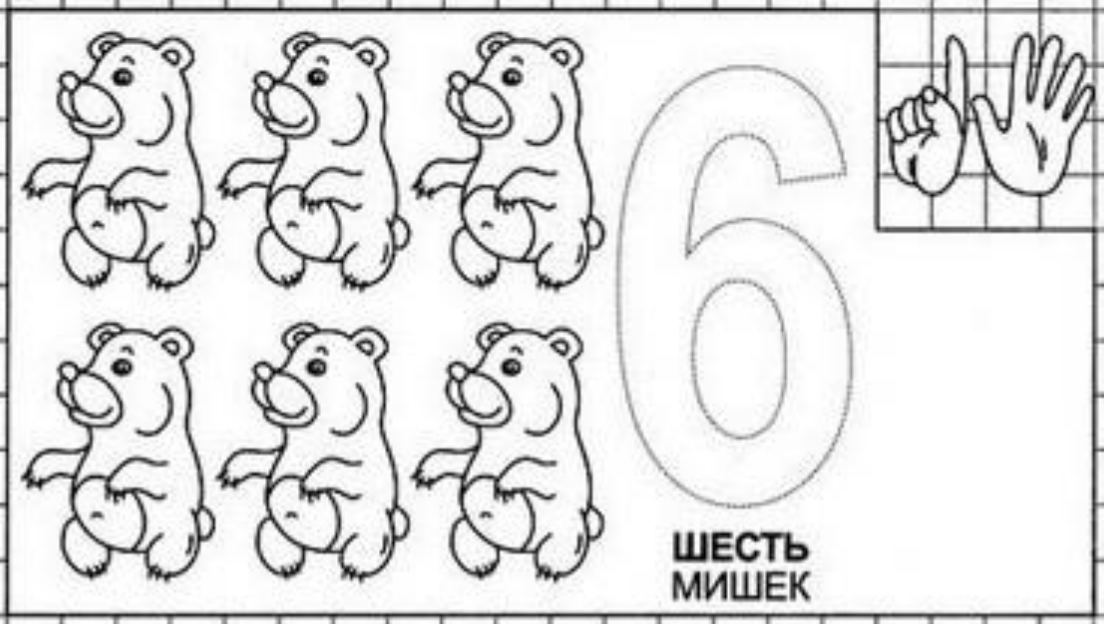

Обведи и пропиши элементы и цифру 6:

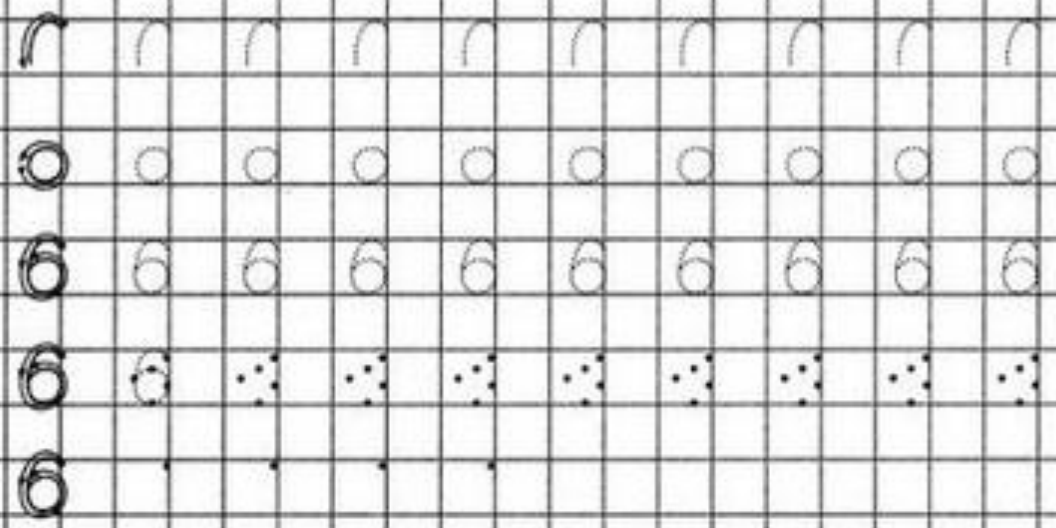

Обведи и раскрась. Сколько китов на рисунке?

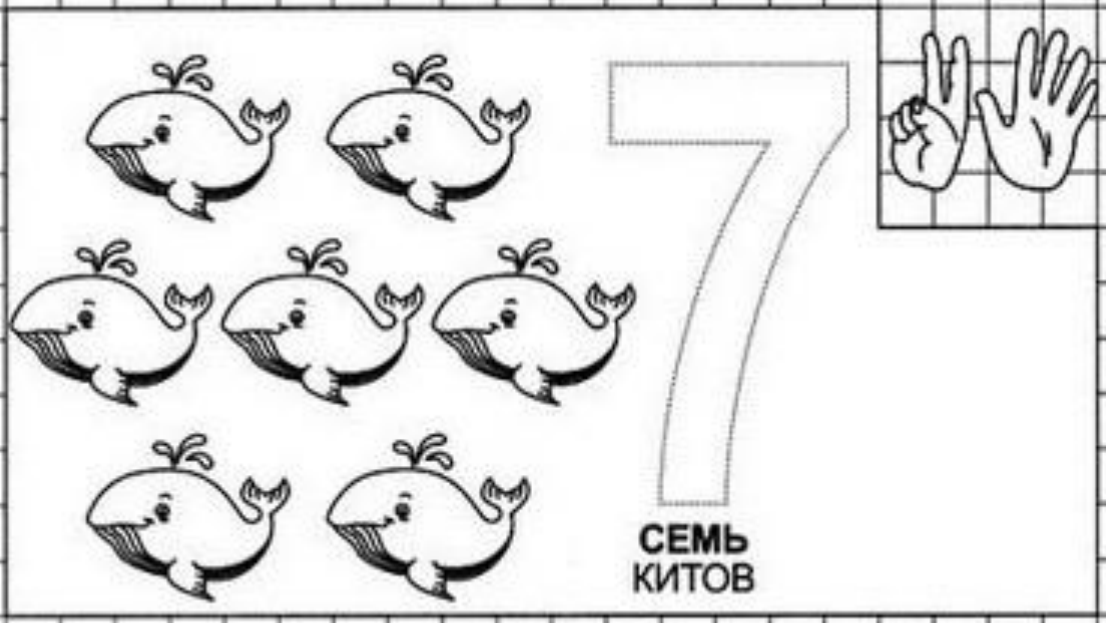

Обведи и пропиши элементы и цифру 7:

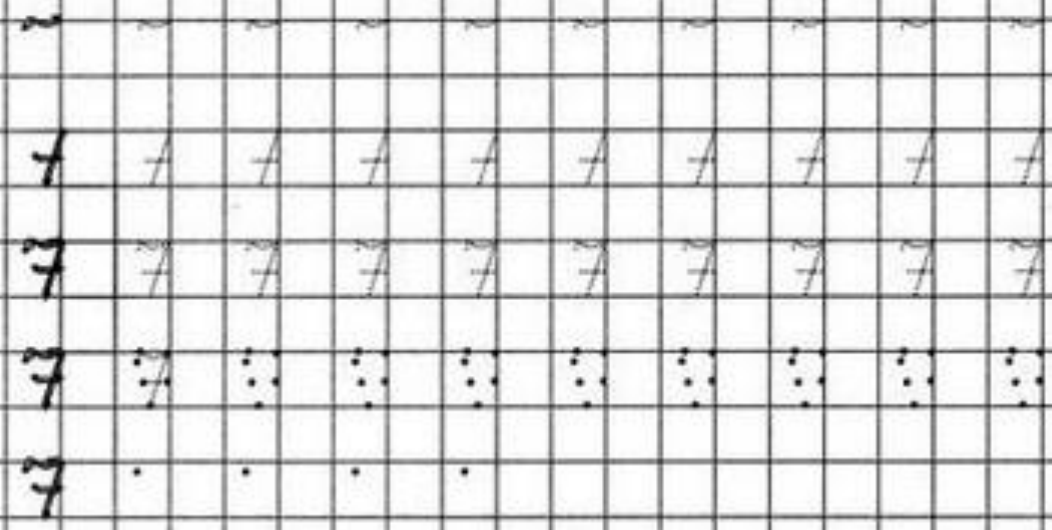

Обведи и раскрась. Сколько пирожных на рисунке?

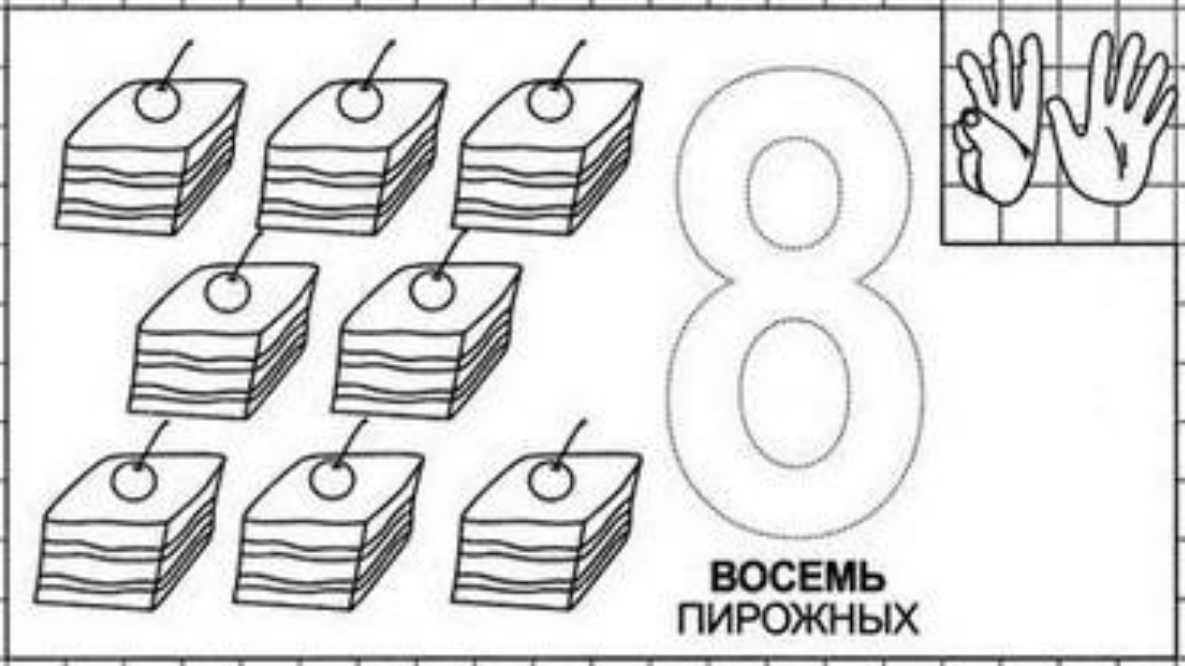

Обведи и пропиши элементы и цифру 8:

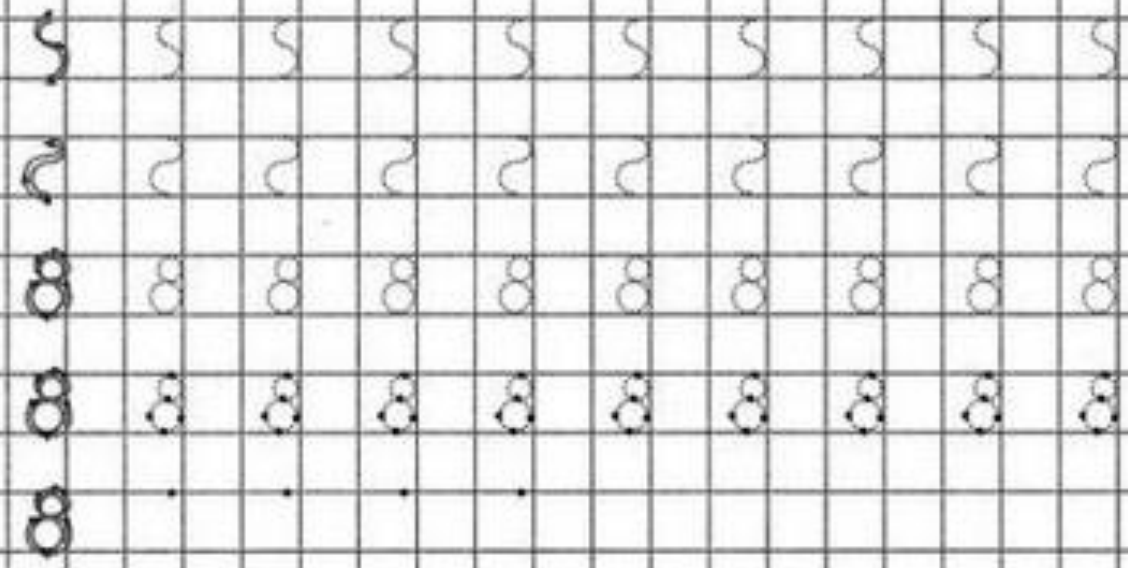

Обведи и раскрась. Сколько машинок на рисунке?

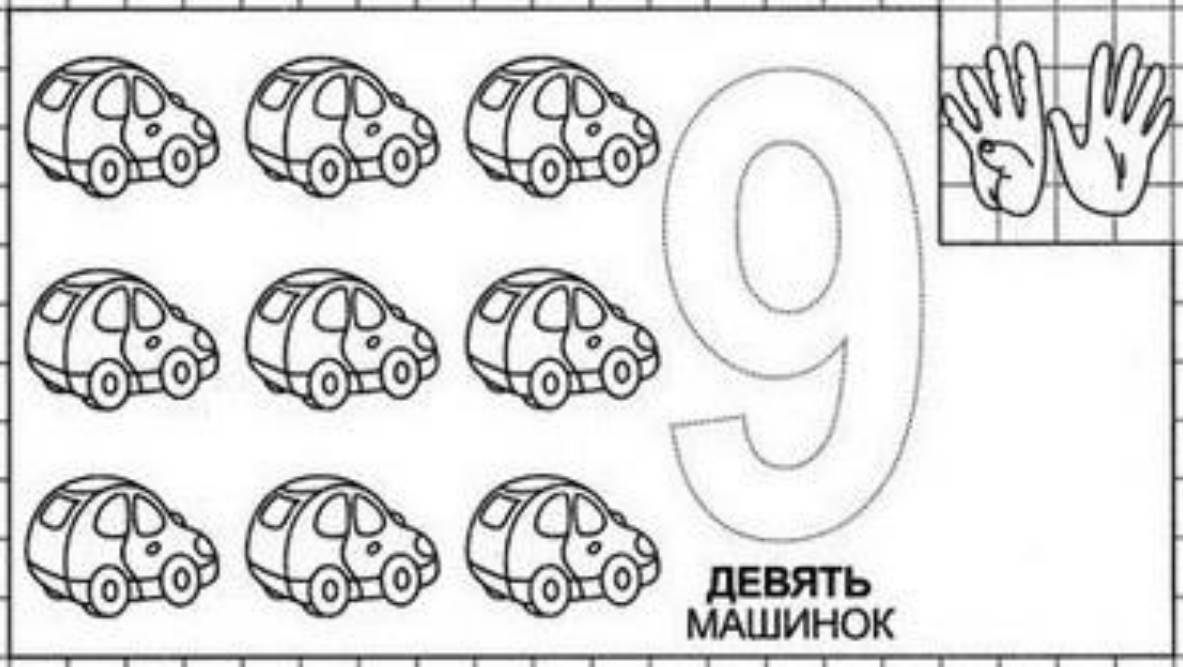

Обведи и пропиши элементы и цифру 9:

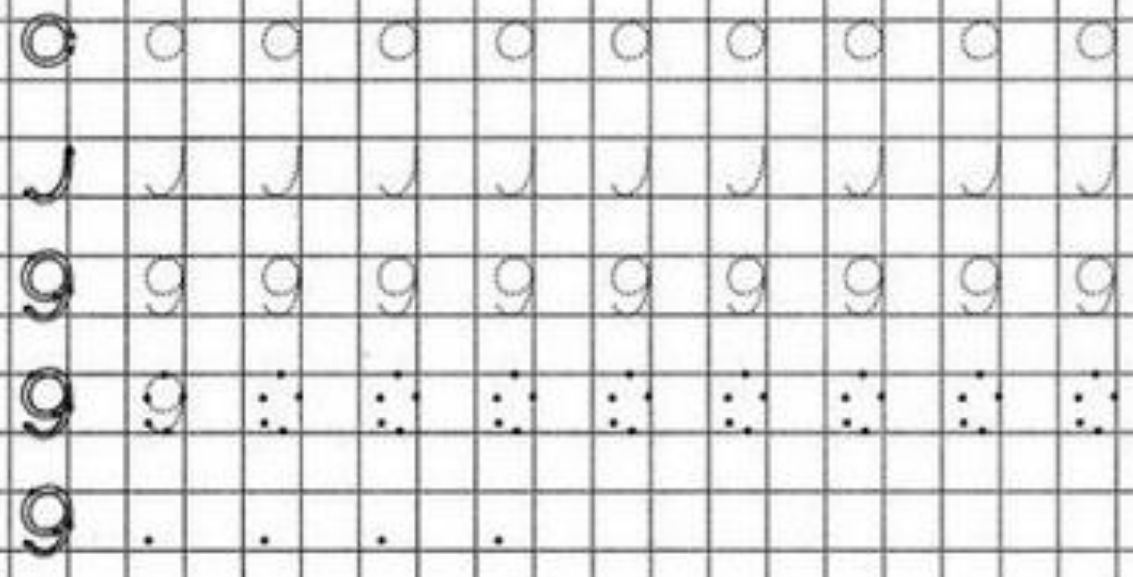

Обведи и раскрась. Сколько цыплят на рисунке?

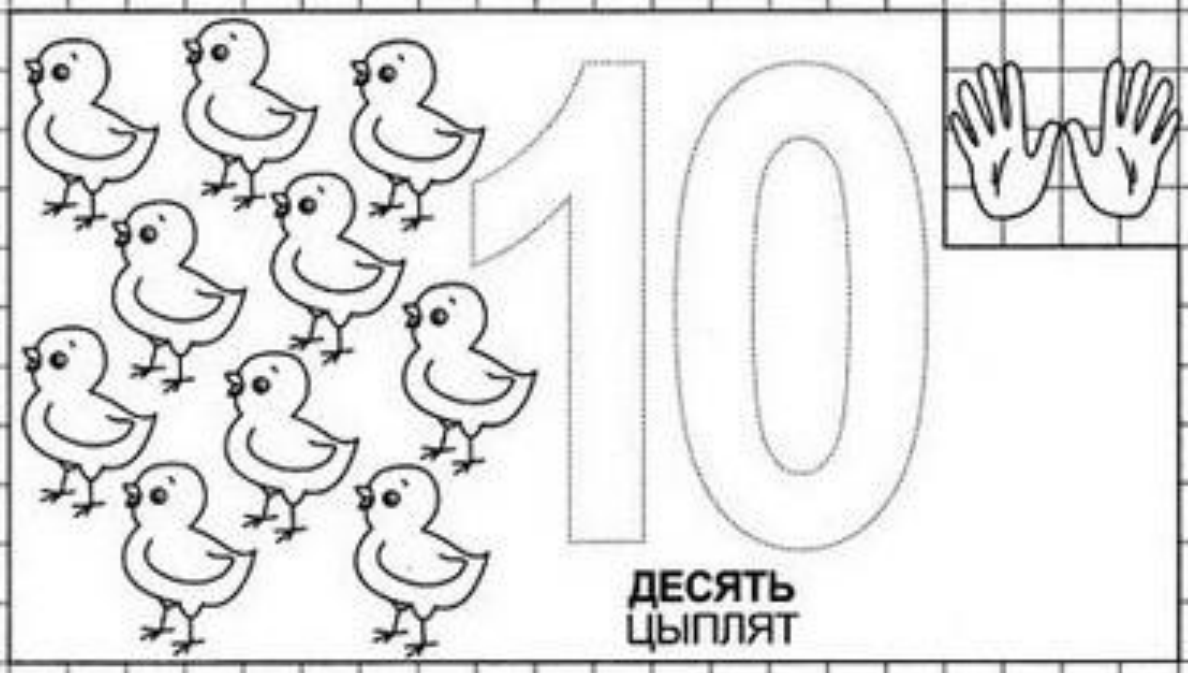

Обведи и пропиши элементы и цифру 10:

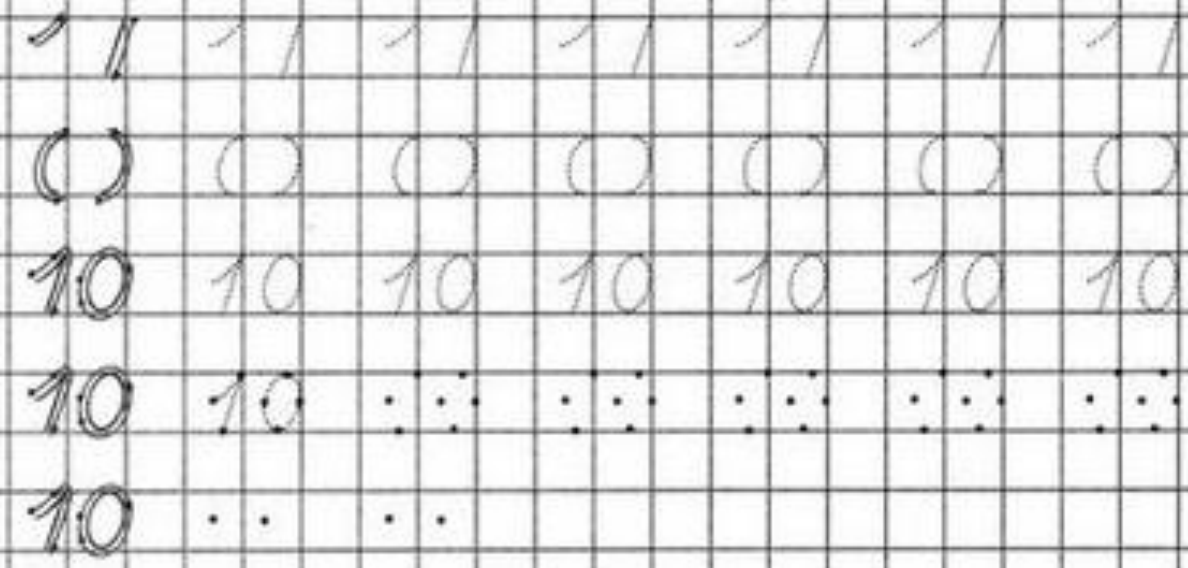